УРОК 09

ФІЗИКА 9

Електромагніти та їх застосування

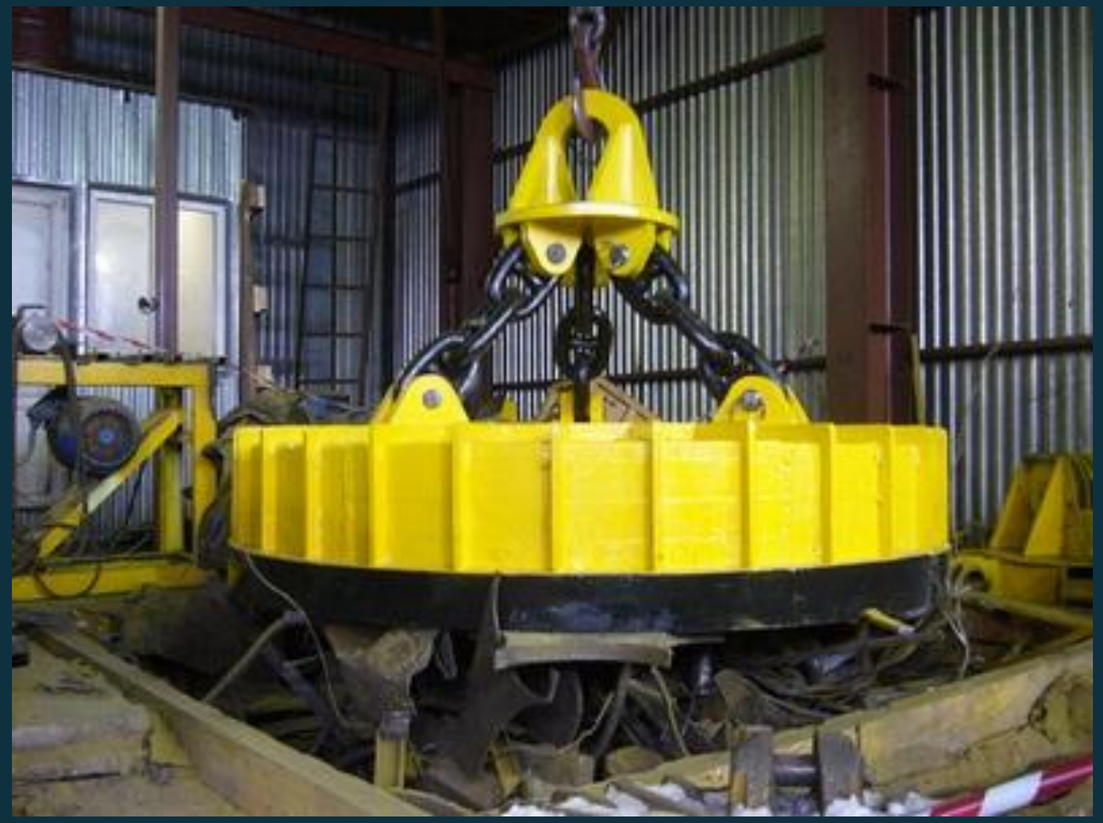

www.fizikanova.com.ua

Проблемне питання

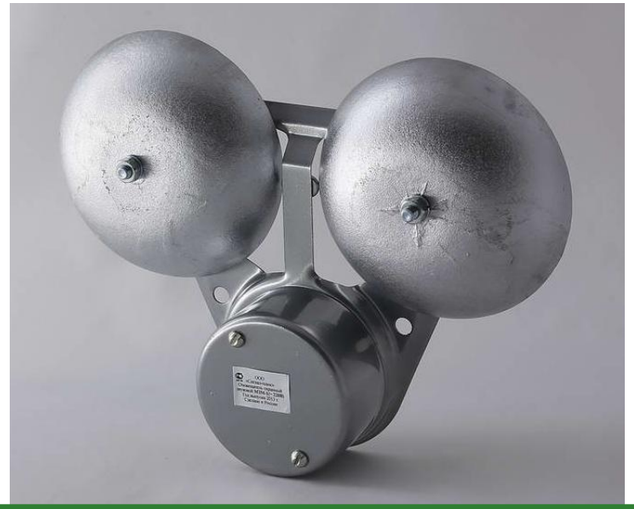

Шкільний дзвоник

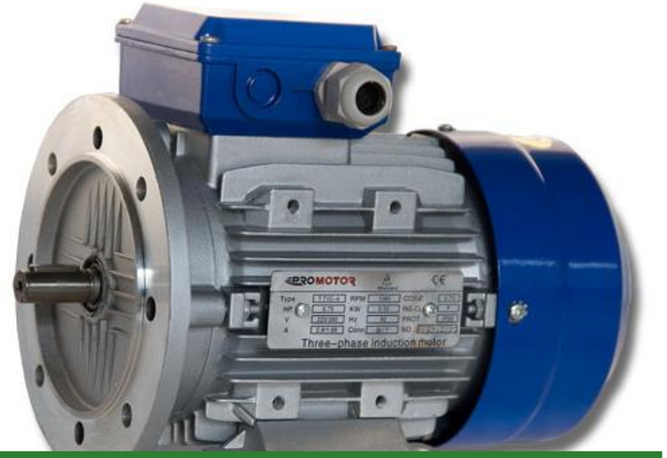

Електродвигун

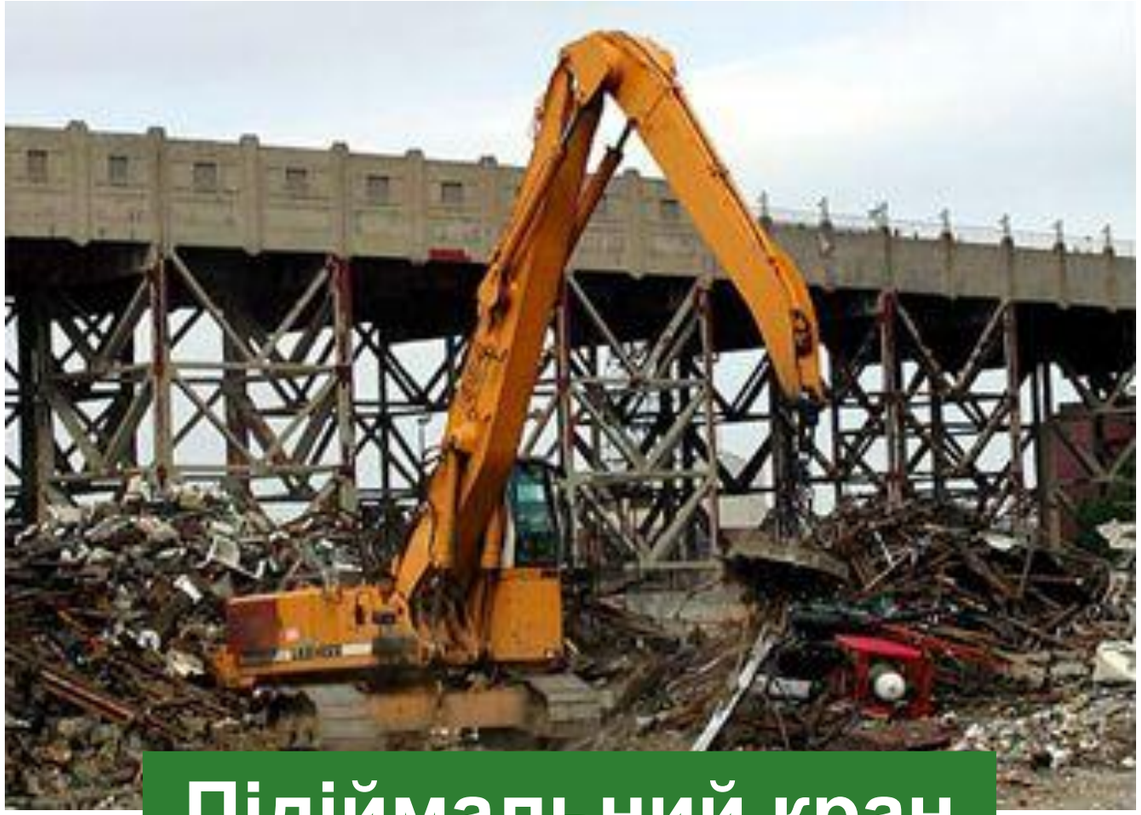

Підіймальний кран

Що спільного між цими пристроями?

Магнітна дія котушки зі струмом

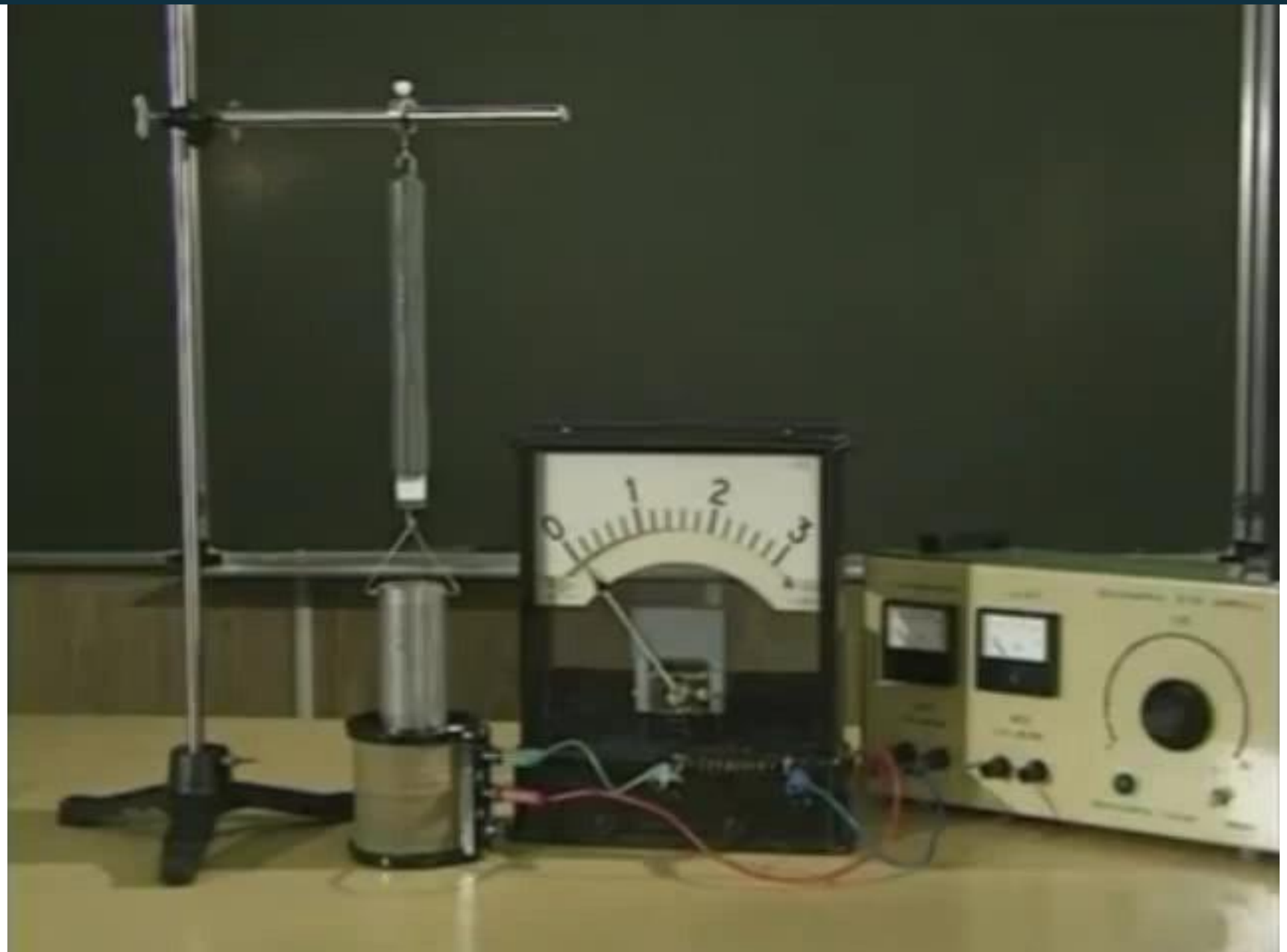

Магнітна дія котушки зі струмом

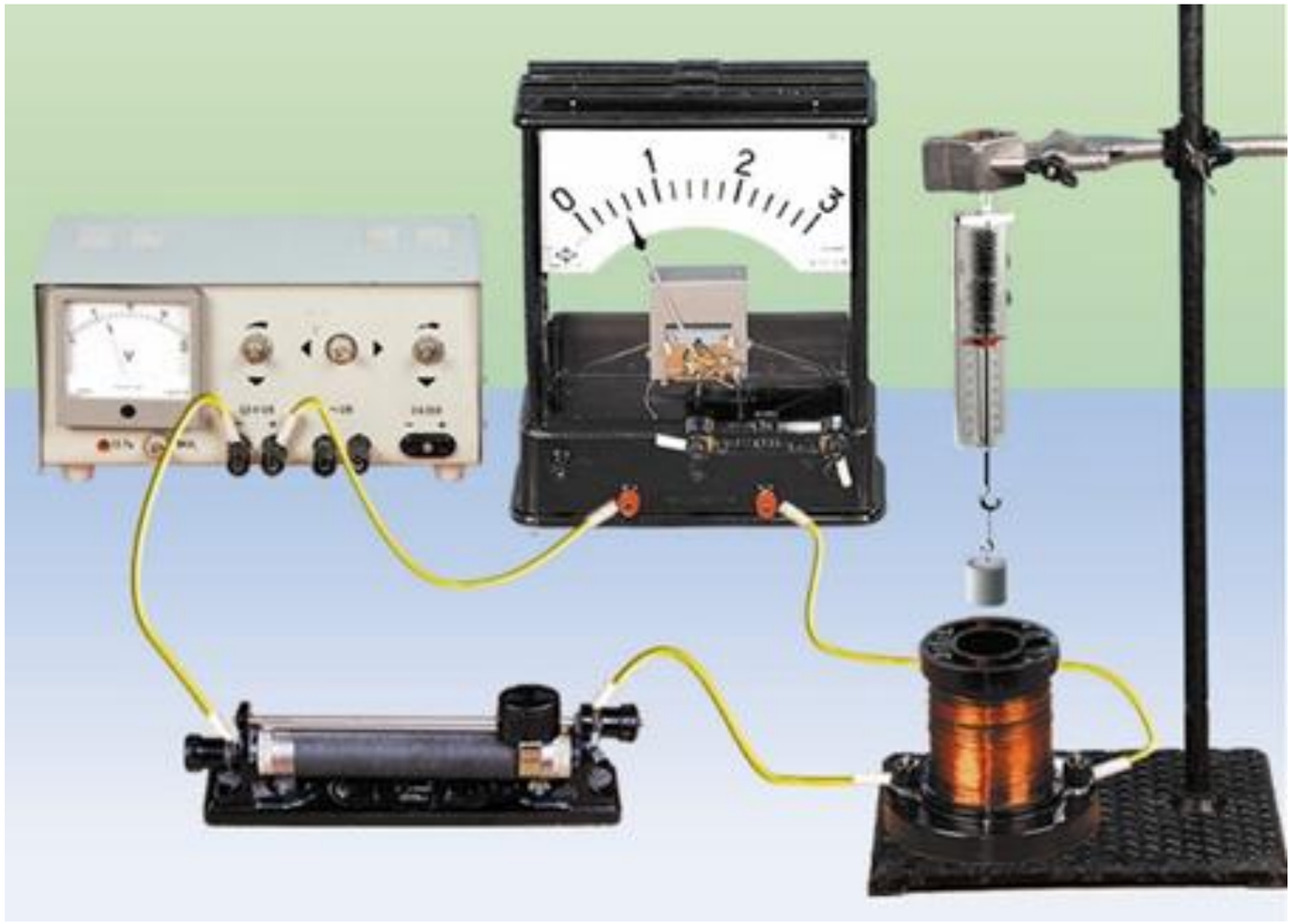

Магнітна дія в котушці посилюється

У разі збільшення сили струму

У разі збільшення числа витків

Магнітна дія котушки зі струмом

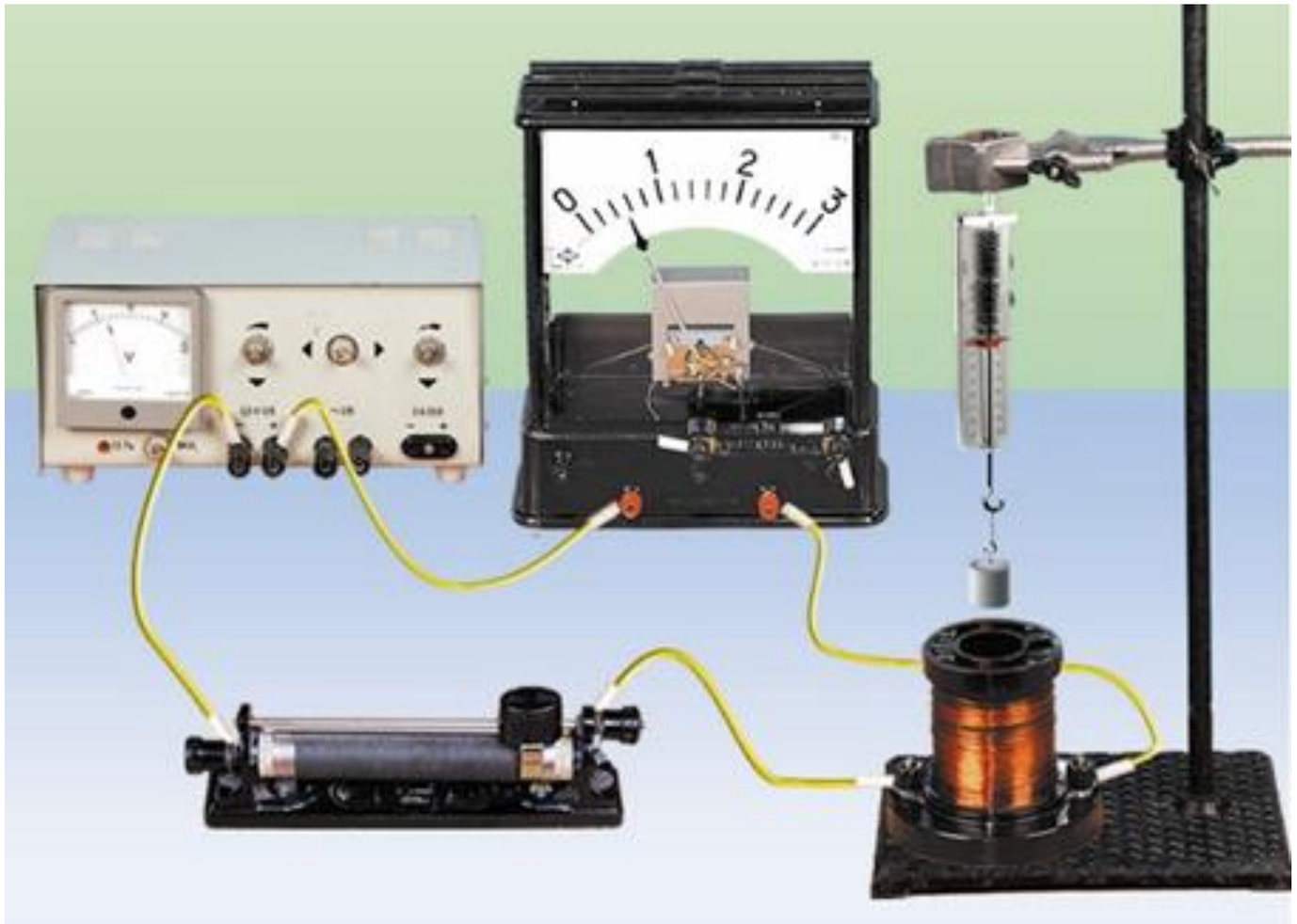

Чи можливо ще якось посилити магнітну дію котушки зі струмом?

Магнітна дія котушки зі струмом

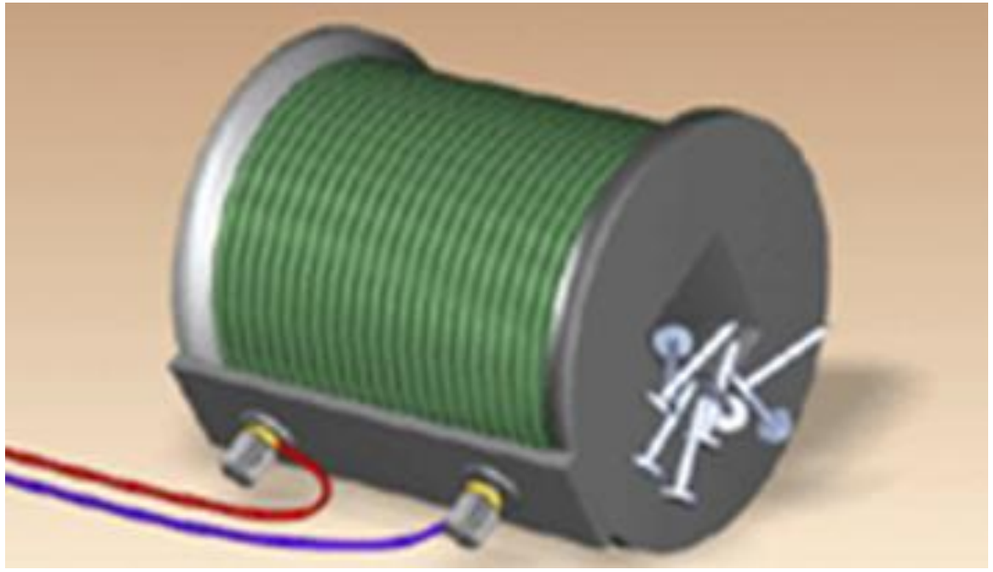

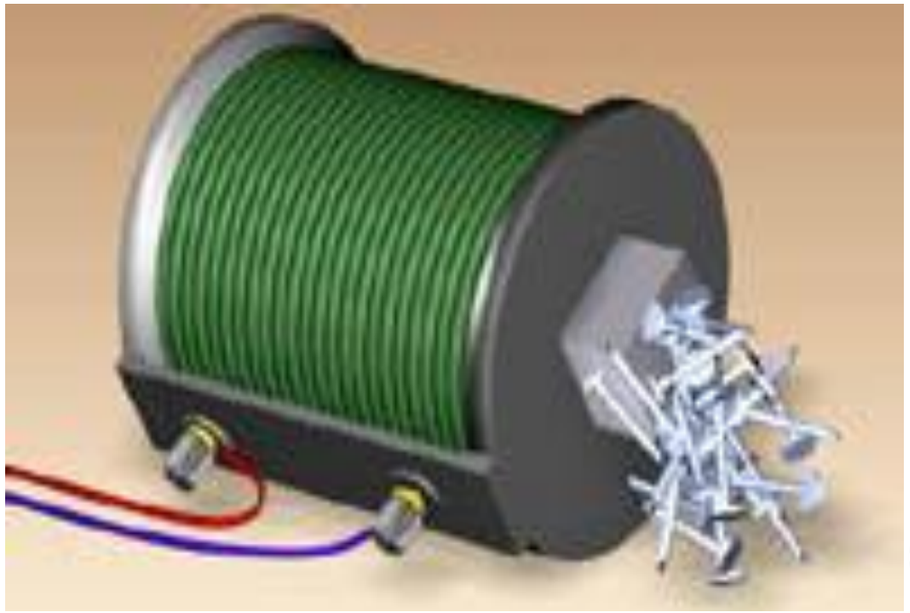

Магнітна дія в котушці посилюється

В разі введення в її середину феромагнітного осердя

Магнітна дія котушки зі струмом

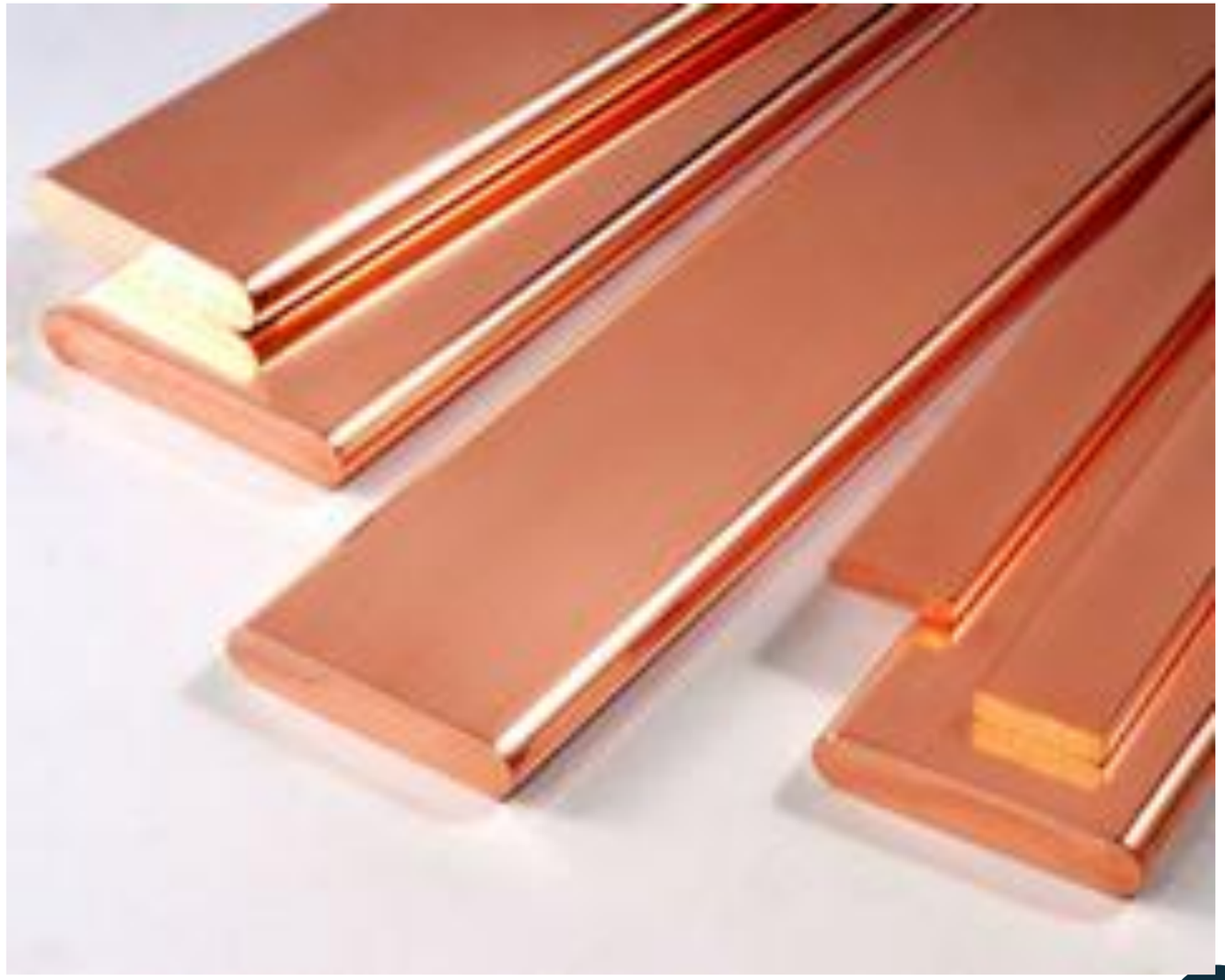

Чи збільшиться магнітна дія котушки, якщо використати осердя, виготовлене з міді або алюмінію?

Електромагніт

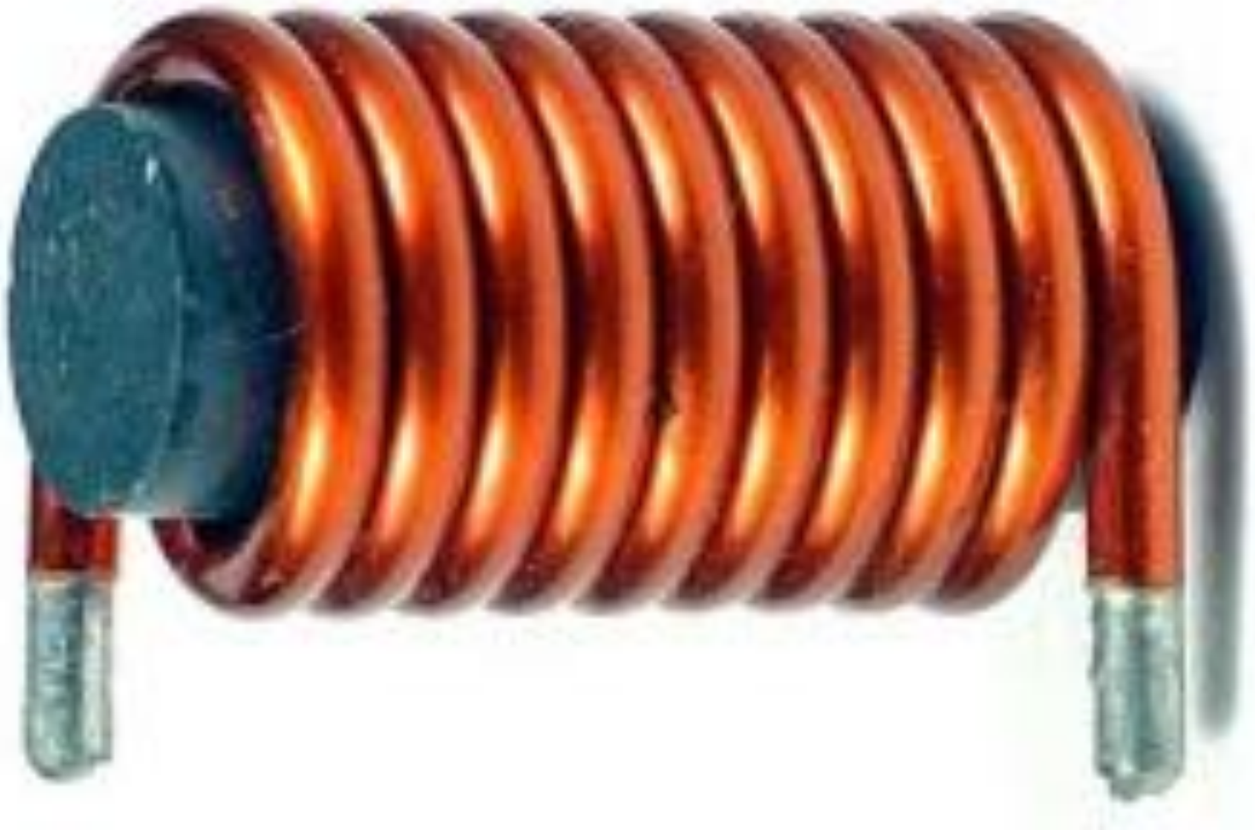

Електромагніт – це котушка з уведеним усередину осердям із феромагнітного матеріалу.

Будова електромагніта

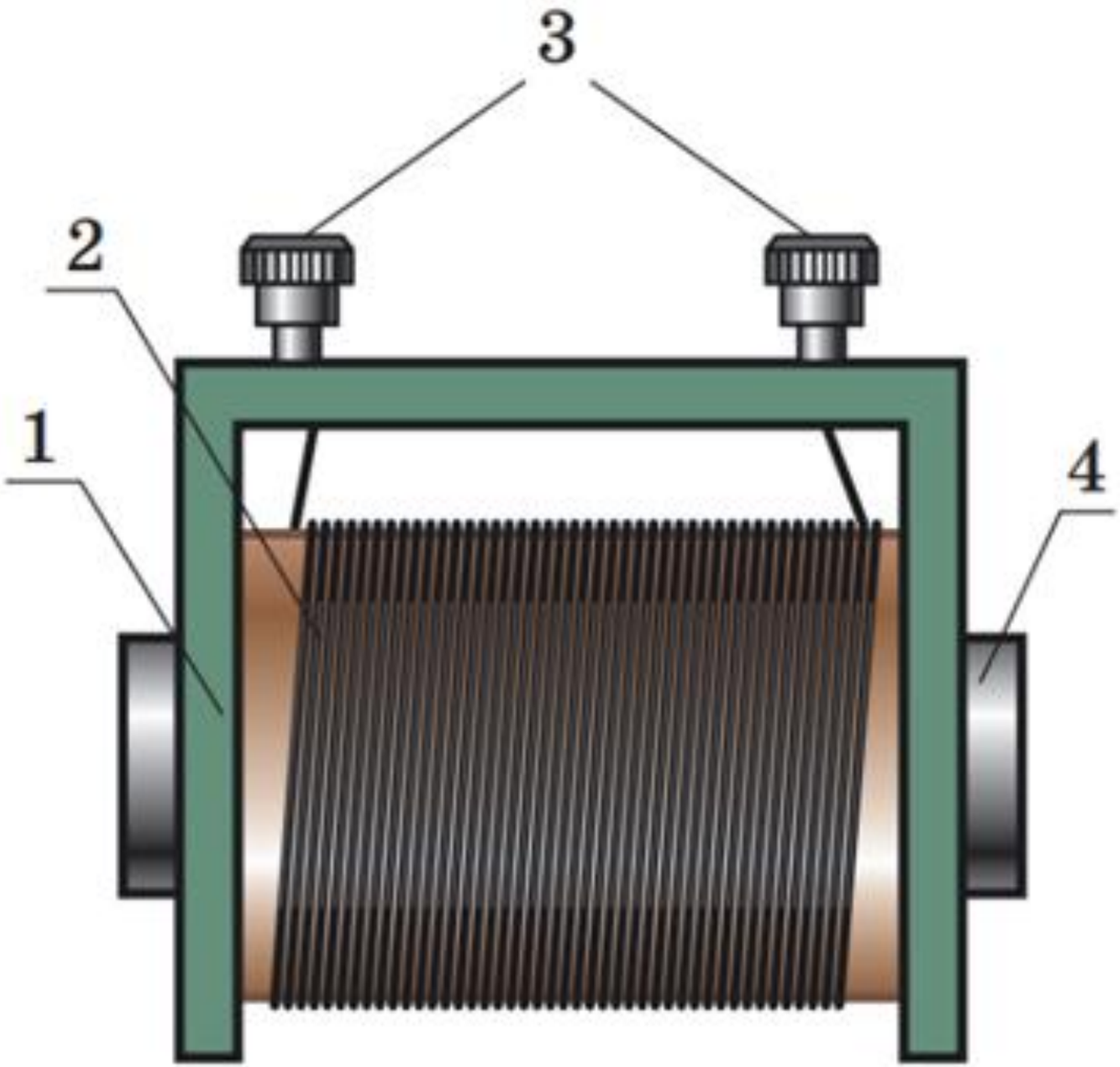

Будова електромагніта

1 – каркас
(діелектрик)

2 – обмотка
(ізольований дріт)

3 – клеми

4 – осердя

Електромагніт

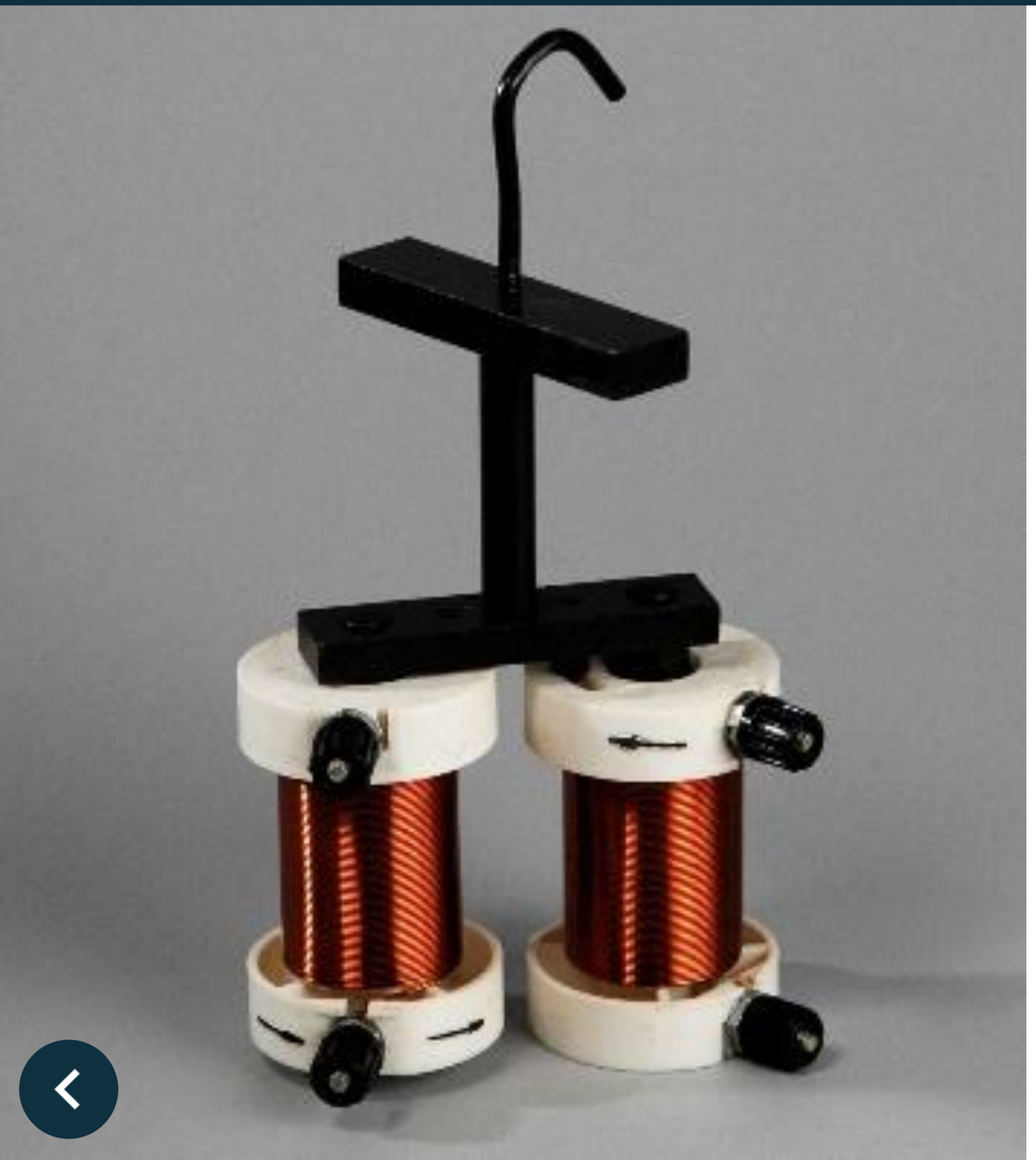

Підковоподібний електромагніт

Магнітна дія значно посилюється

Сфера застосування електромагнітів

Застосування електромагнітів

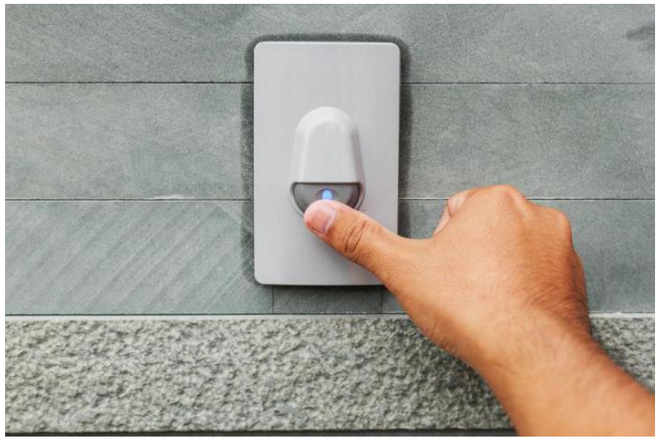

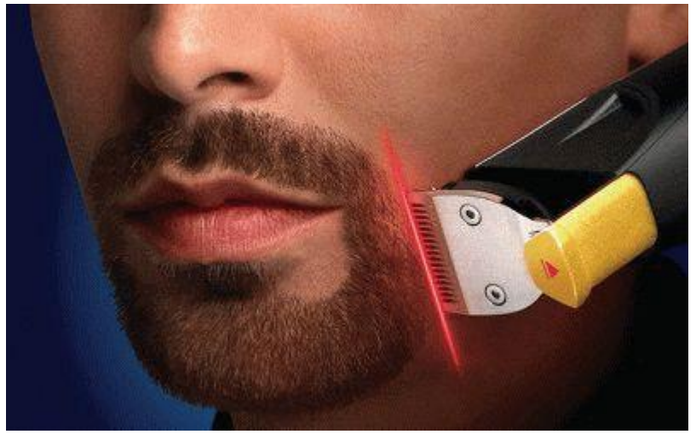

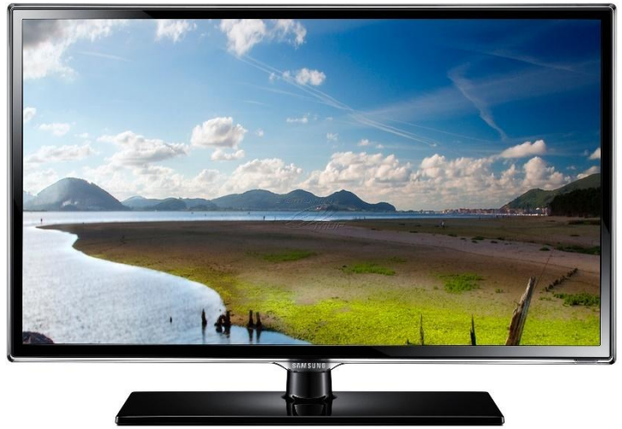

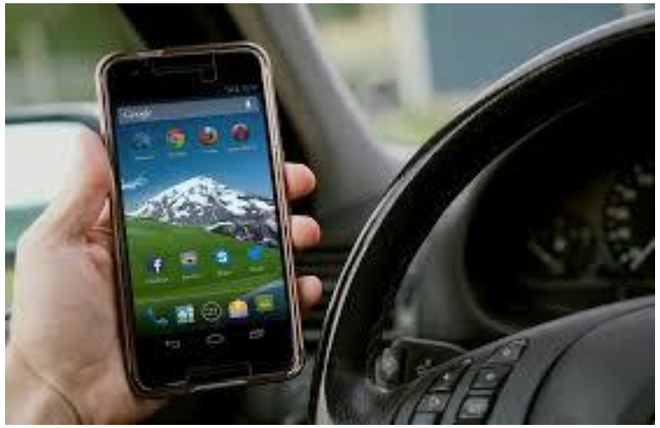

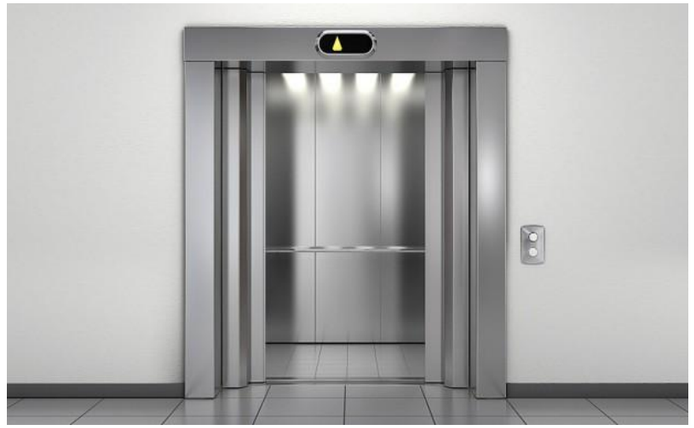

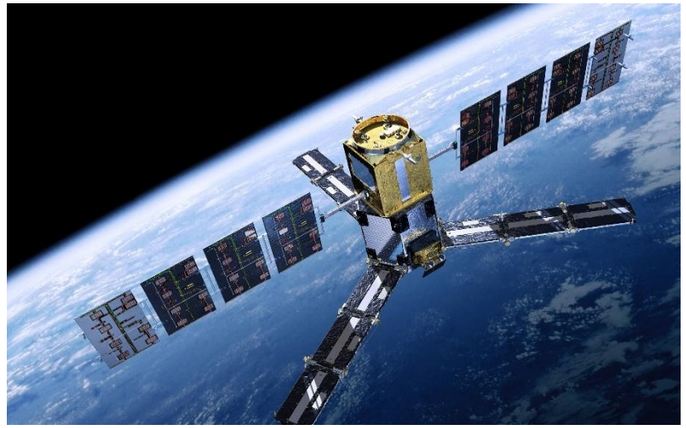

Електромагнітний підіймальний кран

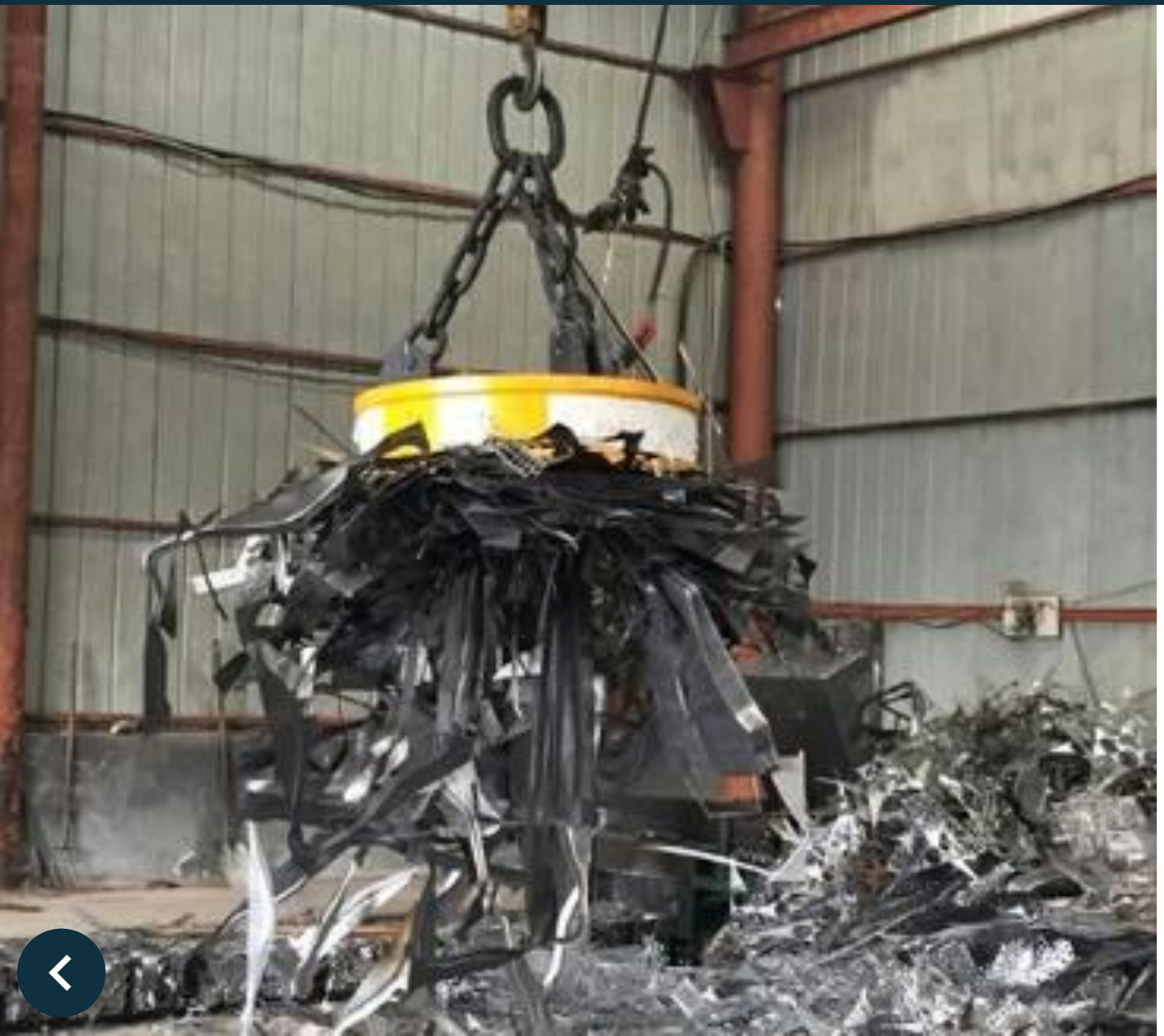

Увімкнули струм

↓

Залізні предмети притяглися

Вимкнули струм

↓

Залізні предмети відпали

Принцип дії електромагнітного реле

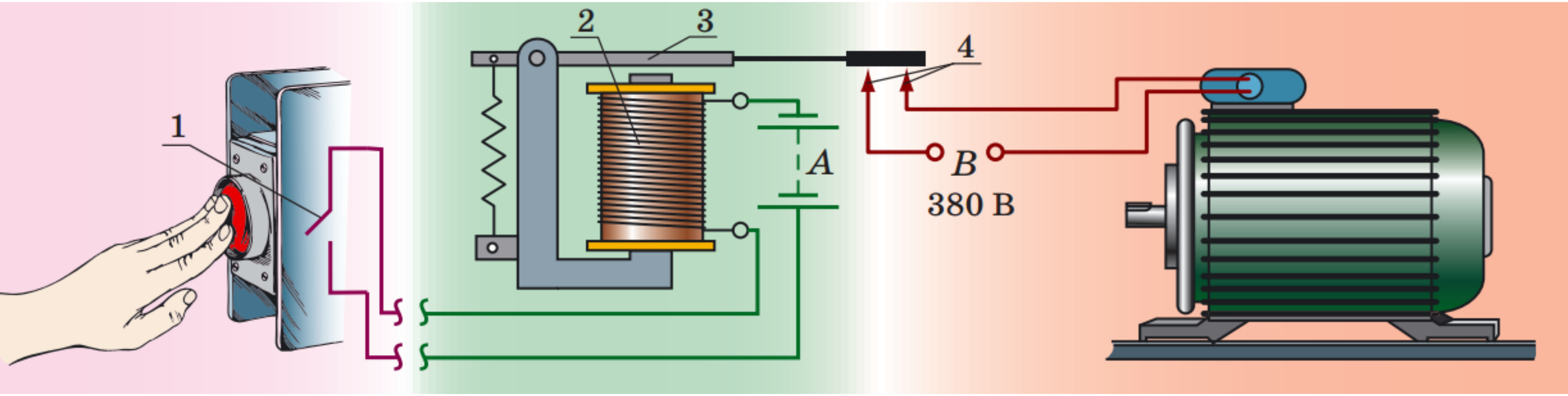

Електромагнітні реле – пристрої для керування електричним колом.

1 – ключ

2 – електромагніт

3 – якір

4 – контакти

Розв'язування задач

1.

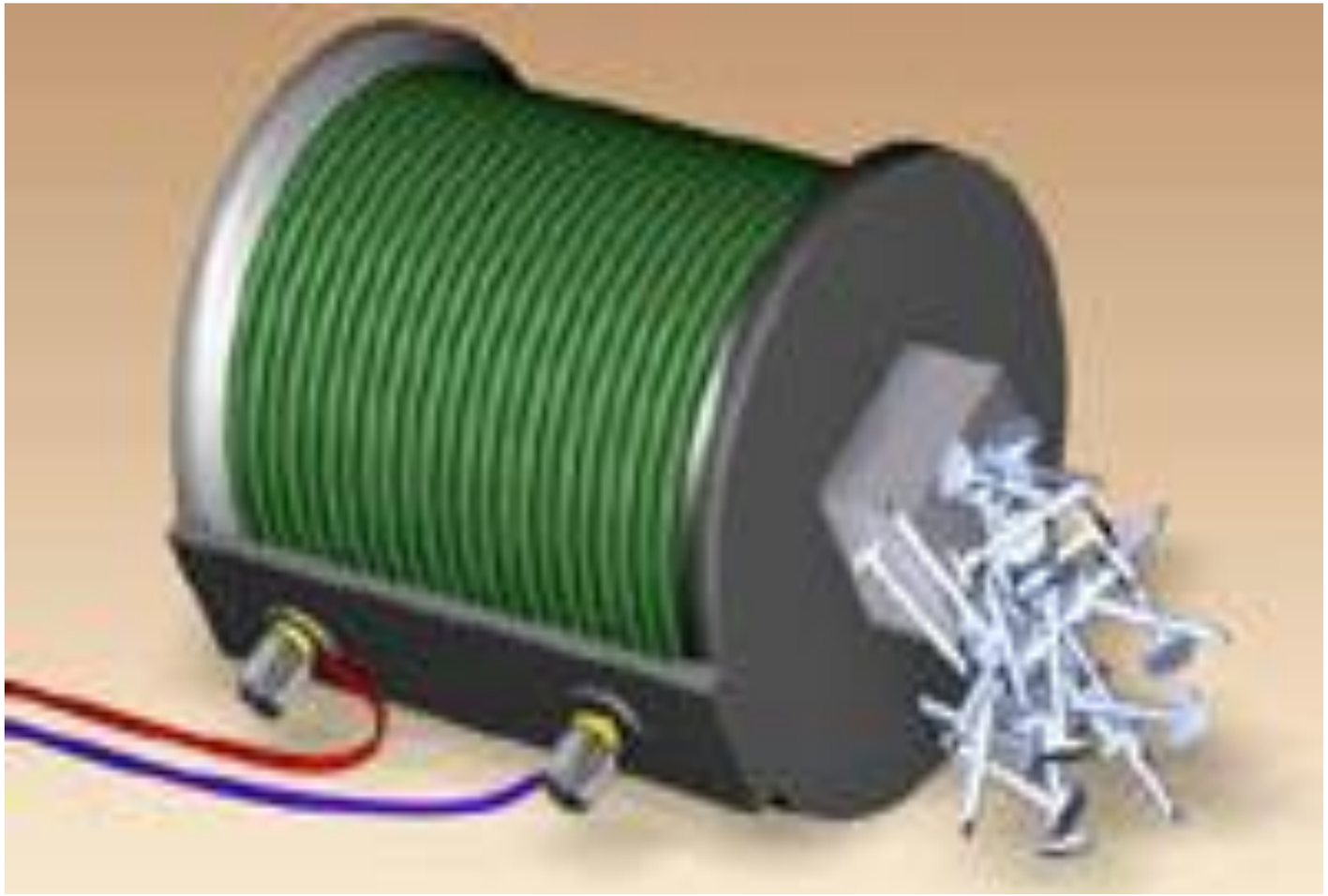

Чому при виготовленні електромагніту на осердя намотують ізольований провід?

Розв'язування задач

2.

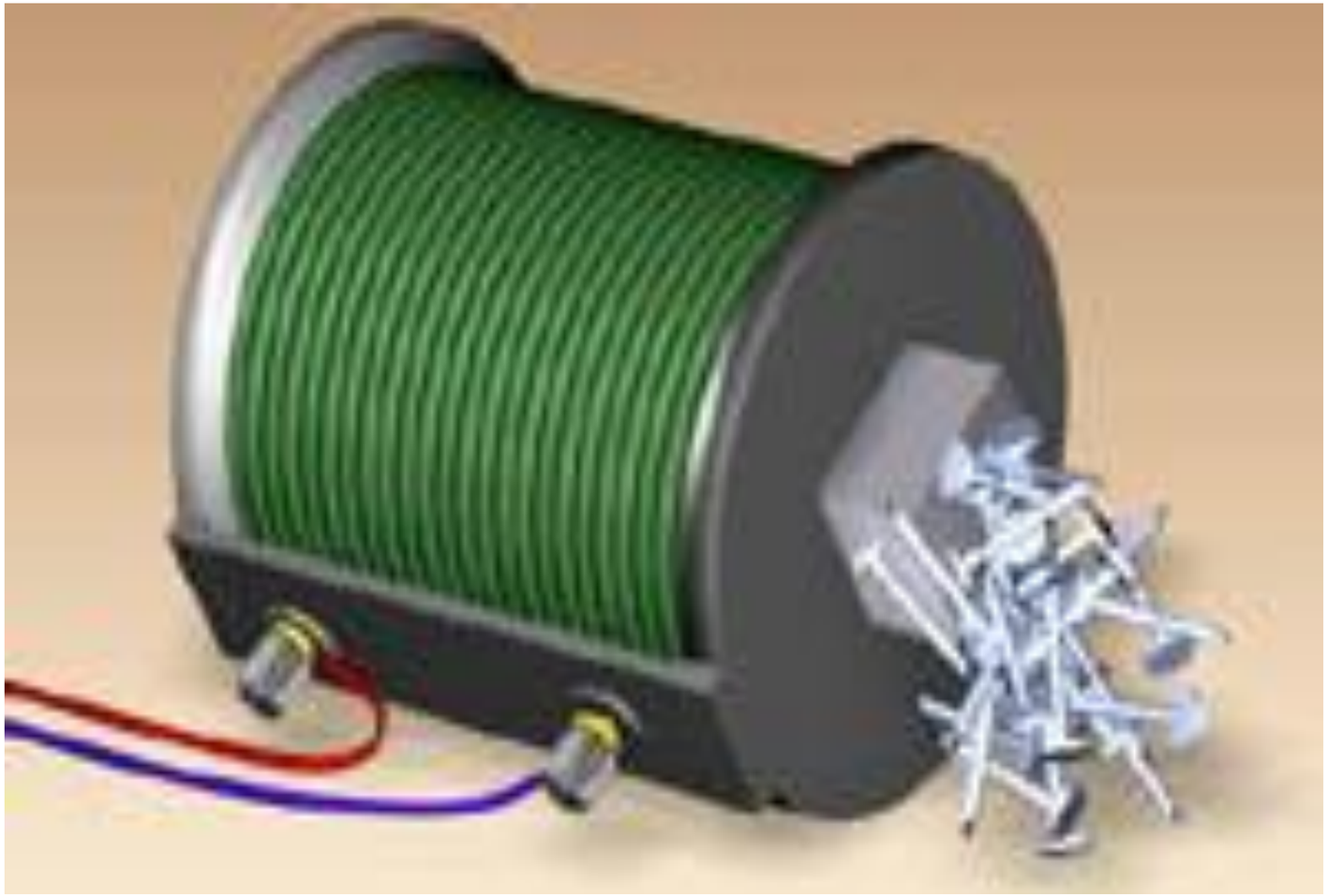

Чому в електромагнітах використовують залізне осердя?

Розв'язування задач

3.

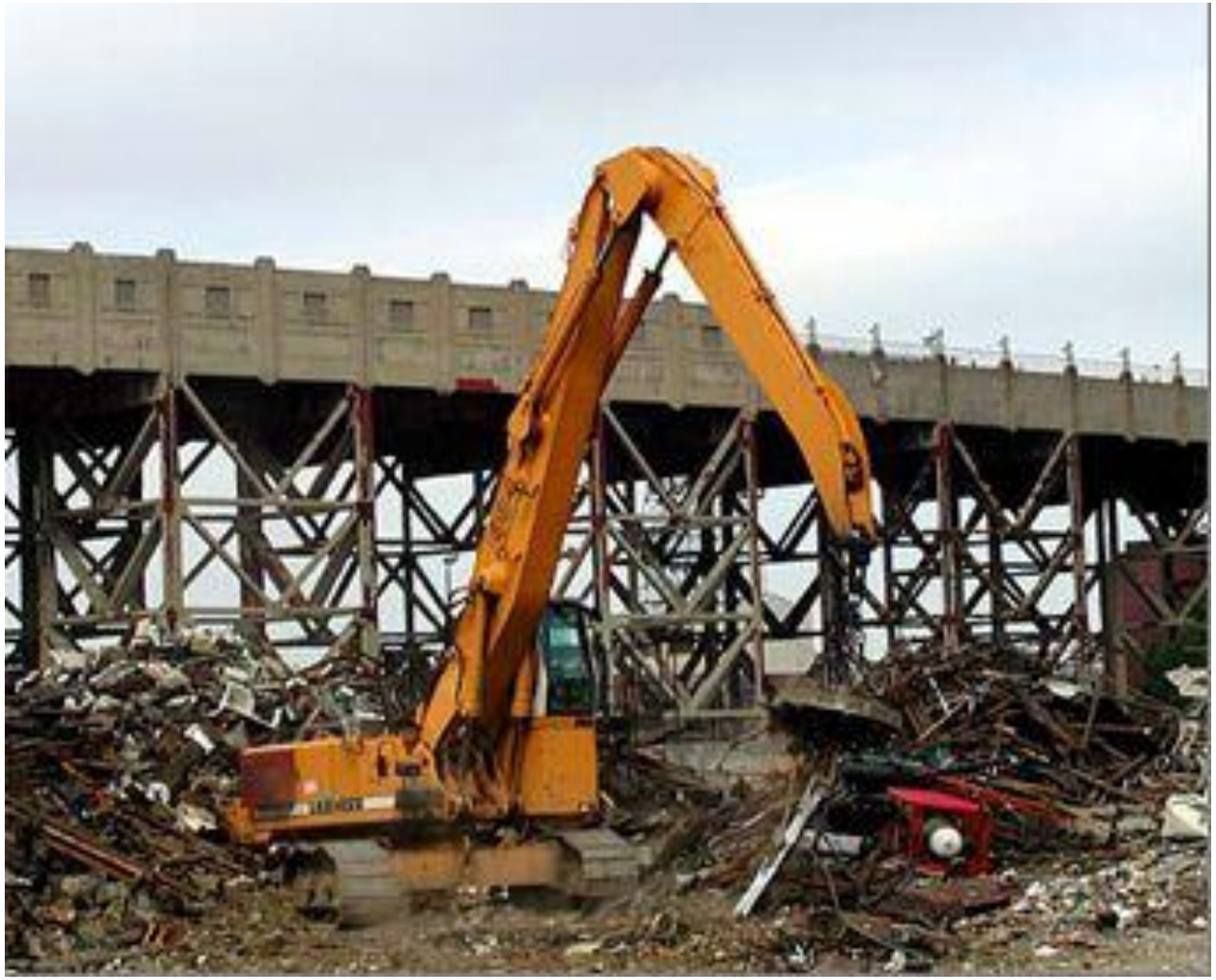

Чи можна електромагнітним краном переносити розпечене залізо?

Розв'язування задач

4.

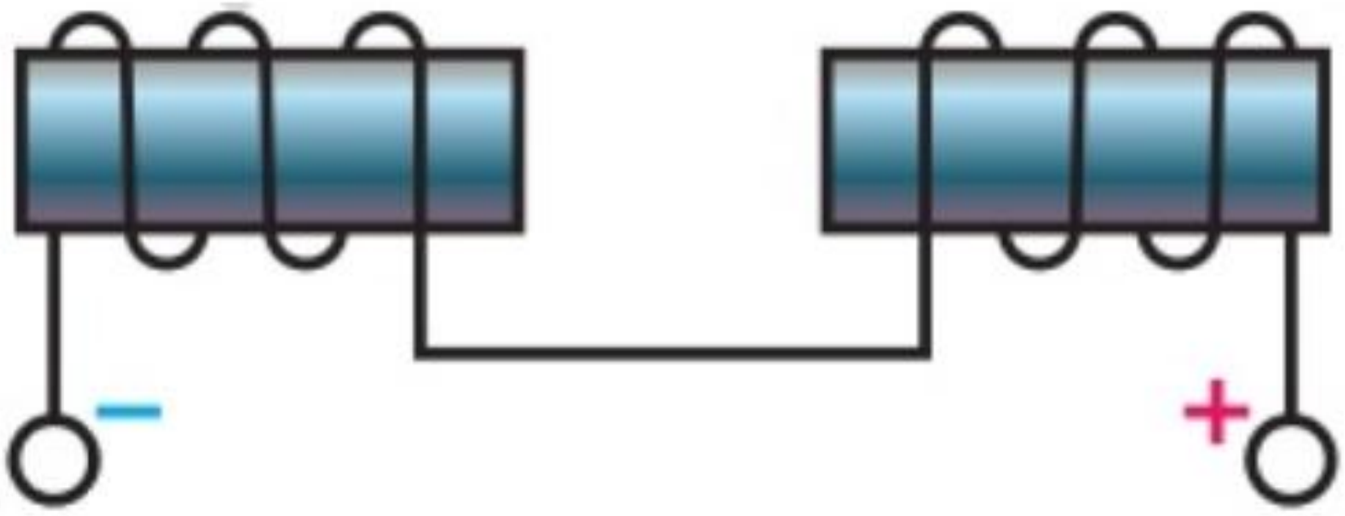

Визначте напрямок струму в обмотках електромагнітів.

Позначте полюси магнітів.

Намалюйте кілька ліній магнітної індукції біля обох магнітів і в просторі між ними.

Розв'язування задач

5.

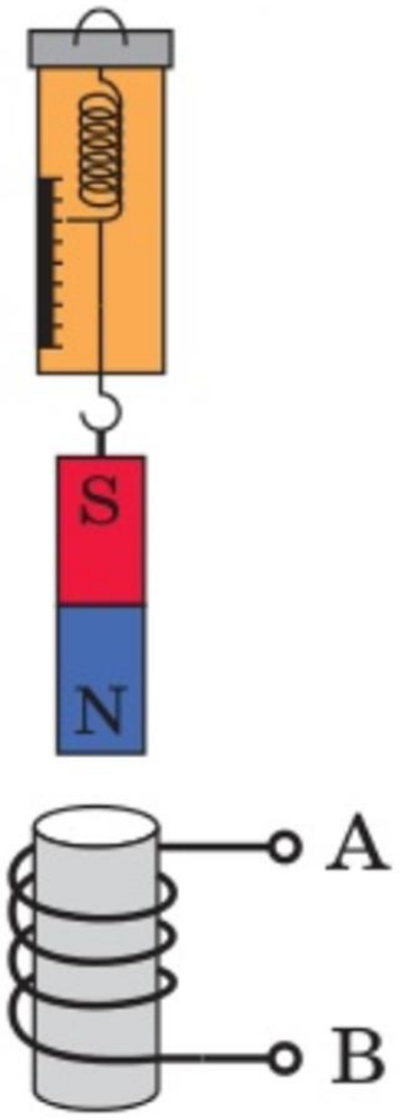

Укажіть, до яких полюсів джерела струму під’єднані провідники А і В, якщо при проходженні по ним електричного струму покази динамометра зменшуються.

Розв'язування задач

6.

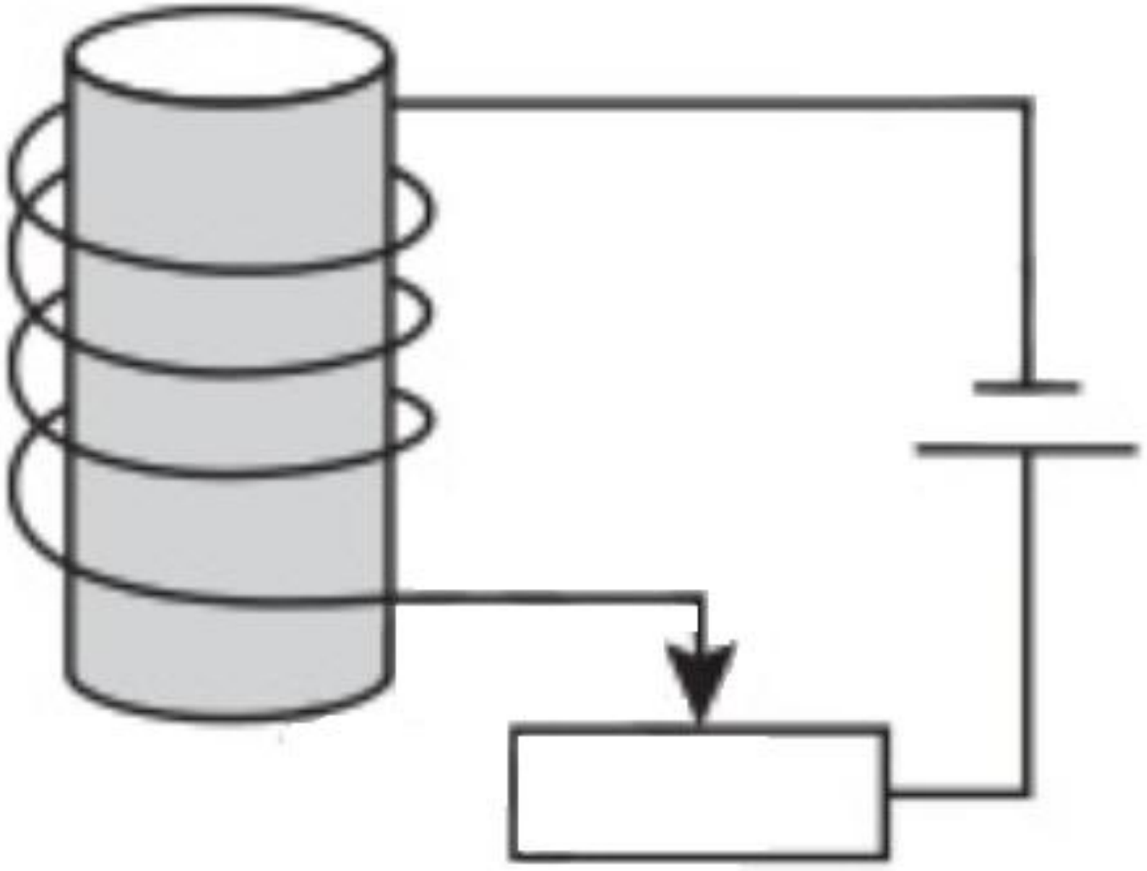

Установіть полюси електромагніту. Як зміниться підйомна сила електромагніту, якщо повзунок реостата перемістити ліворуч?

Домашнє завдання

Опрацювати § 6,
вправа № 6 (1, 2)